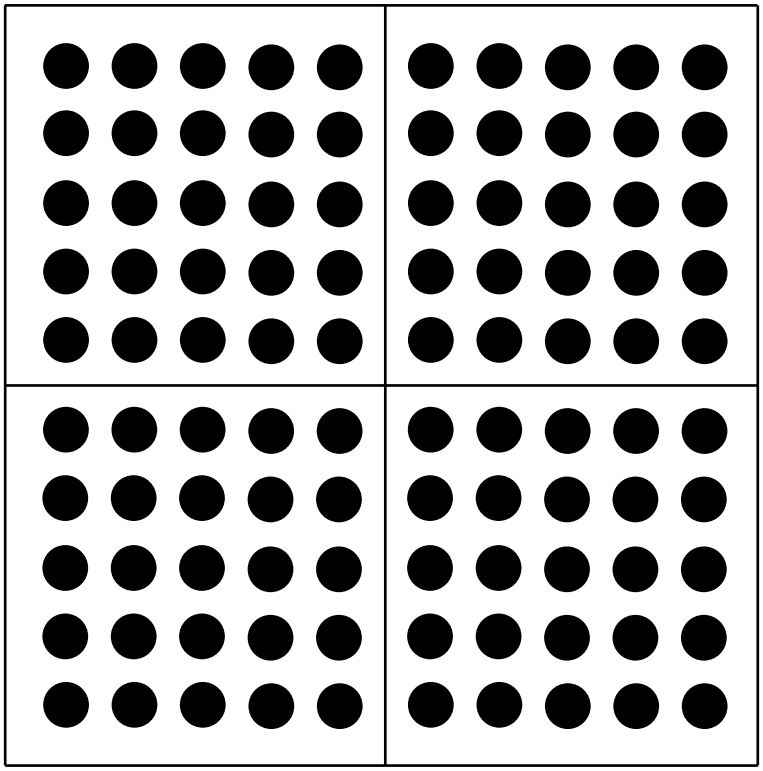

Zu Baustein N4 A, Aufgabe 3.1-3.3; zu Baustein N4 B, Aufgabe 2.4, 3.3-3.5; zu Baustein N6 A; zu Baustein N6 B; zu Baustein N6 C, Aufgabe 1.1: Hunderterpunktefeld

© Mathe sicher können

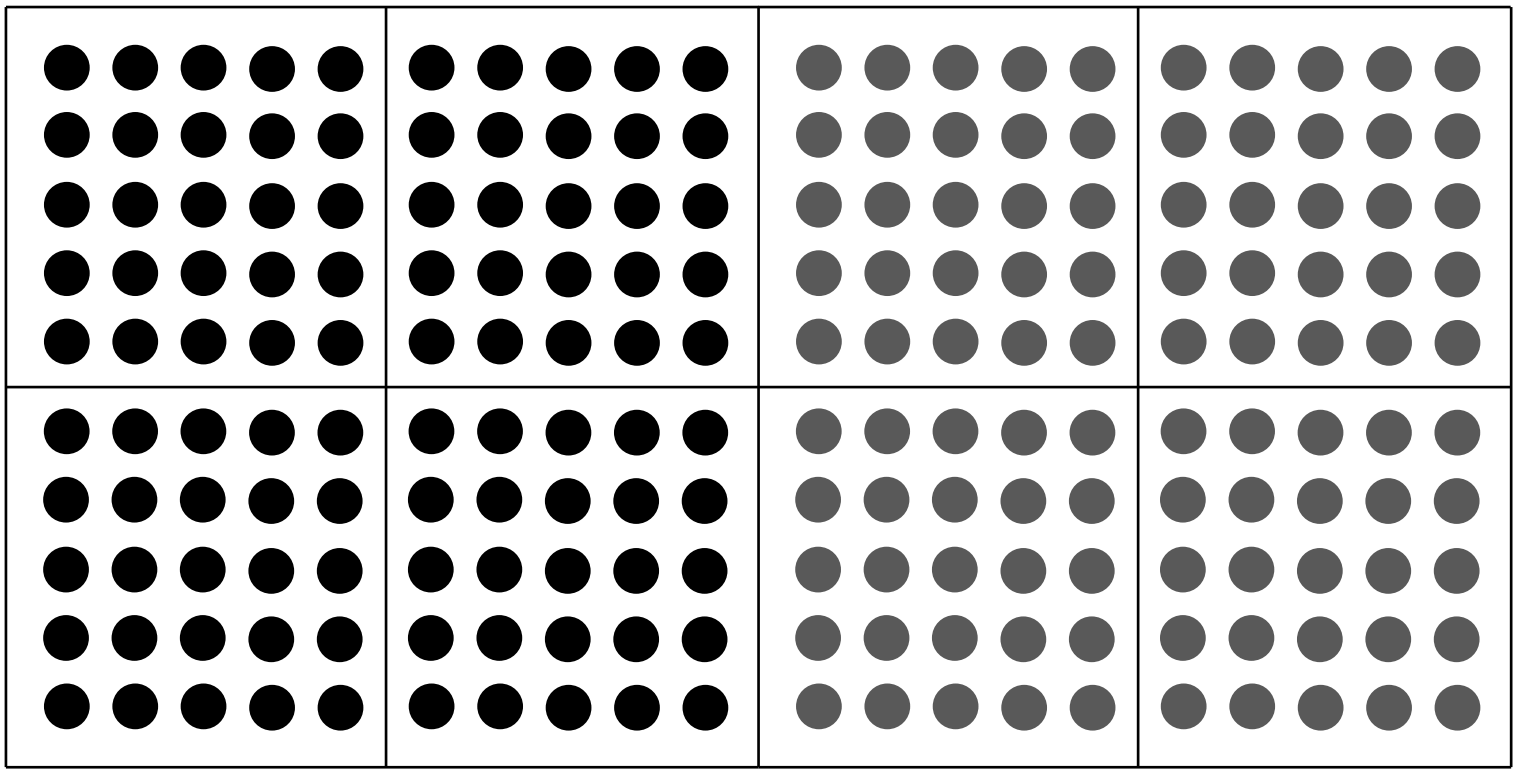

Zu Baustein N4 A, Aufgabe 3.1-3.3; zu Baustein N4 B, Aufgabe 2.4, 3.3-3.5; zu Baustein N6 A; zu Baustein N6 B; zu Baustein N6 C, Aufgabe 1.1: Hunderterpunktefeld

© Mathe sicher können

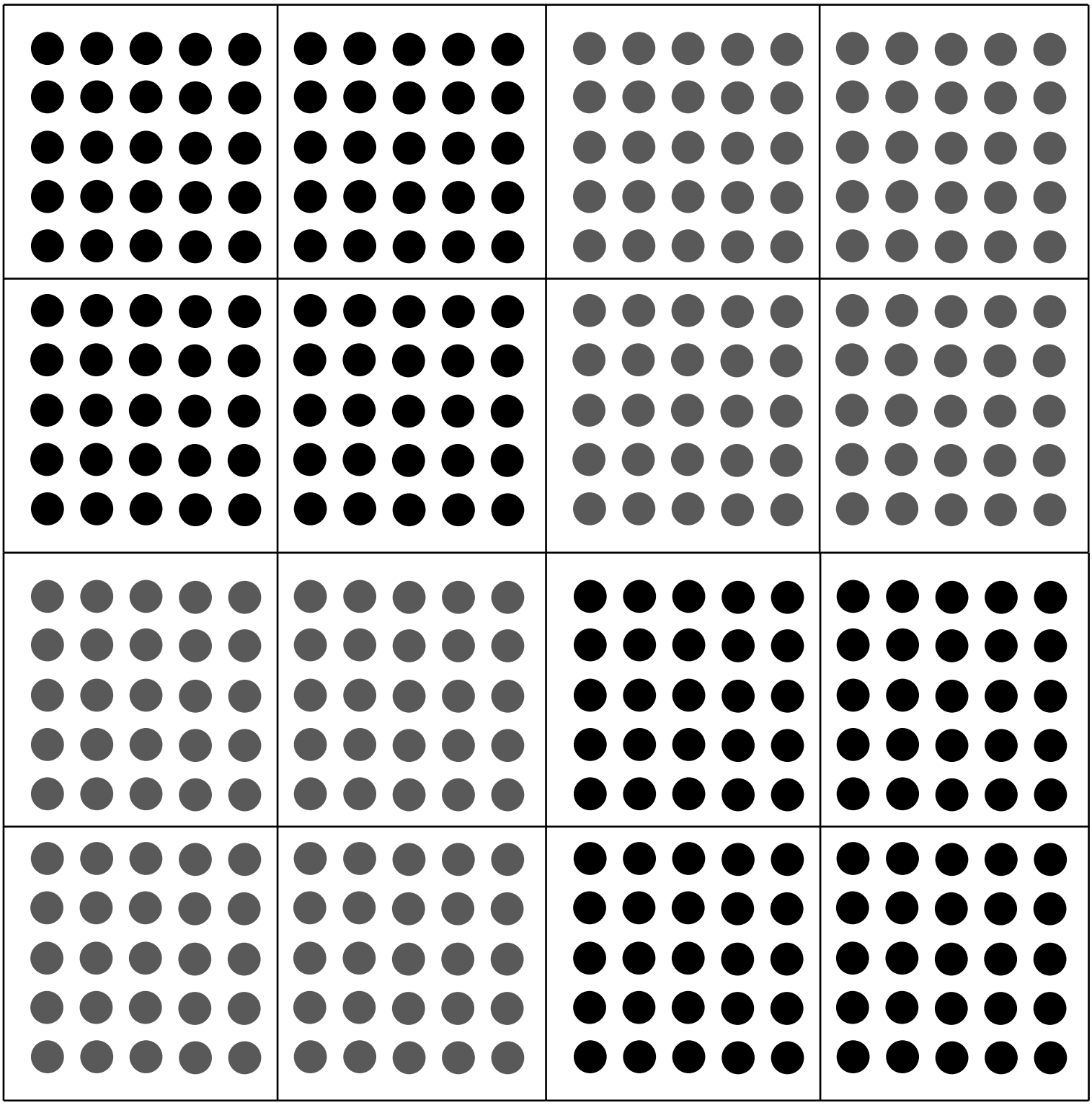

Zu Baustein N4 A, Aufgabe 3.1-3.3; zu Baustein N4 B, Aufgabe 2.4, 3.3-3.5; zu Baustein N6 A; zu Baustein N6 B; zu Baustein N6 C, Aufgabe 1.1: Hunderterpunktefeld

© Mathe sicher können

CC BY NC SA

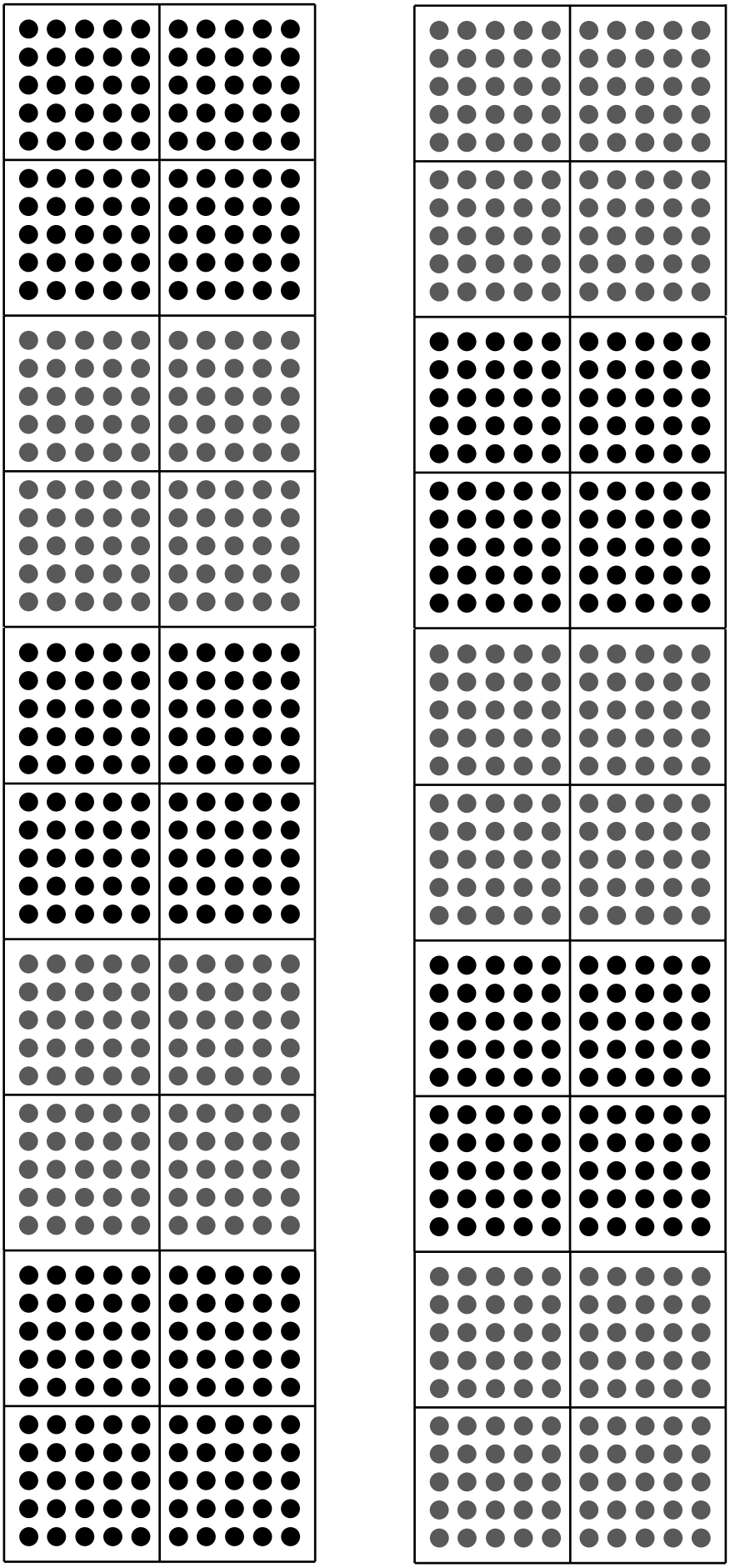

Zu Baustein N4 A, Aufgabe 3.1-3.3; zu Baustein N4 B, Aufgabe 2.4, 3.3-3.5; zu Baustein N6 A; zu Baustein N6 B; zu Baustein N6 C, Aufgabe 1.1: Hunderterpunktefeld

© Mathe sicher können

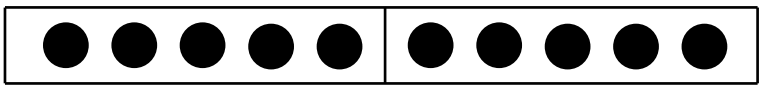

Zu Baustein N4 A, Aufgabe 3.1-3.3; zu Baustein N4 B, Aufgabe 2.4, 3.3-3.5; zu Baustein N6 A; zu Baustein N6 B; zu Baustein N6 C, Aufgabe 1.1: Hunderterpunktefeld

© Mathe sicher können