die Hunderterkette

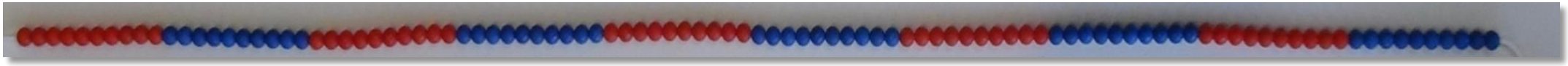

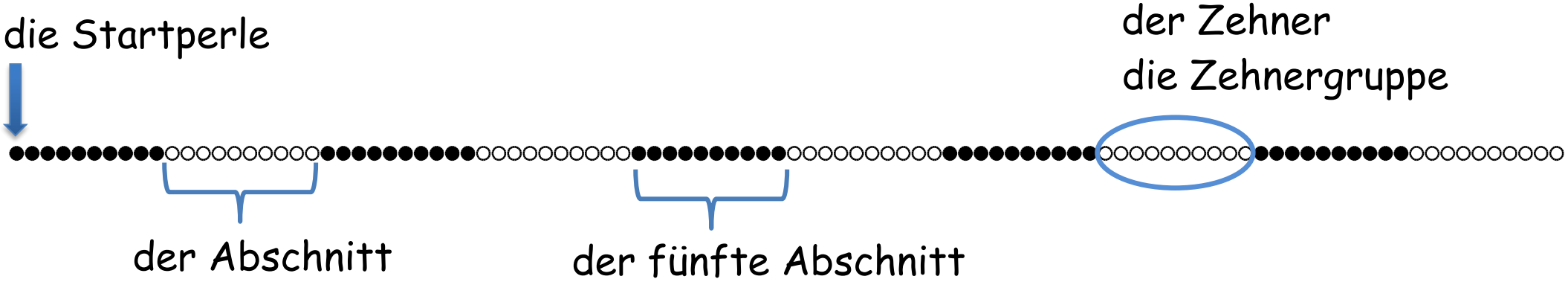

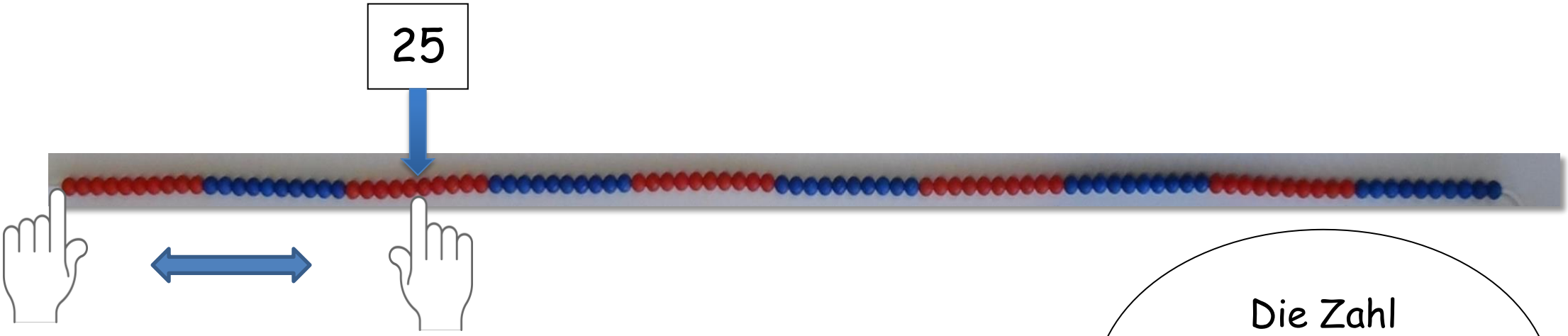

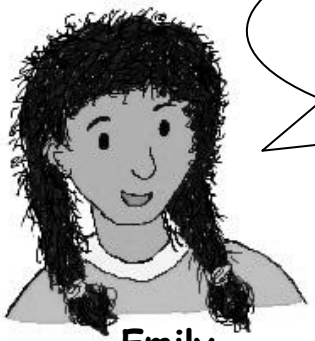

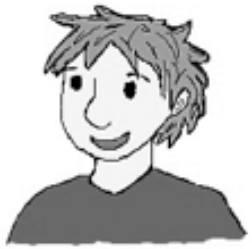

Emily

Ich zeige den Bereich
von 1 bis 25.

Die Zahl
befindet sich im
dritten
Abschnitt.

Ich sehe
25 Kugeln.

Bis dahin befinden sich
25 Kugeln auf der Hunderterkette.

Tim

der Zahlenstrahl

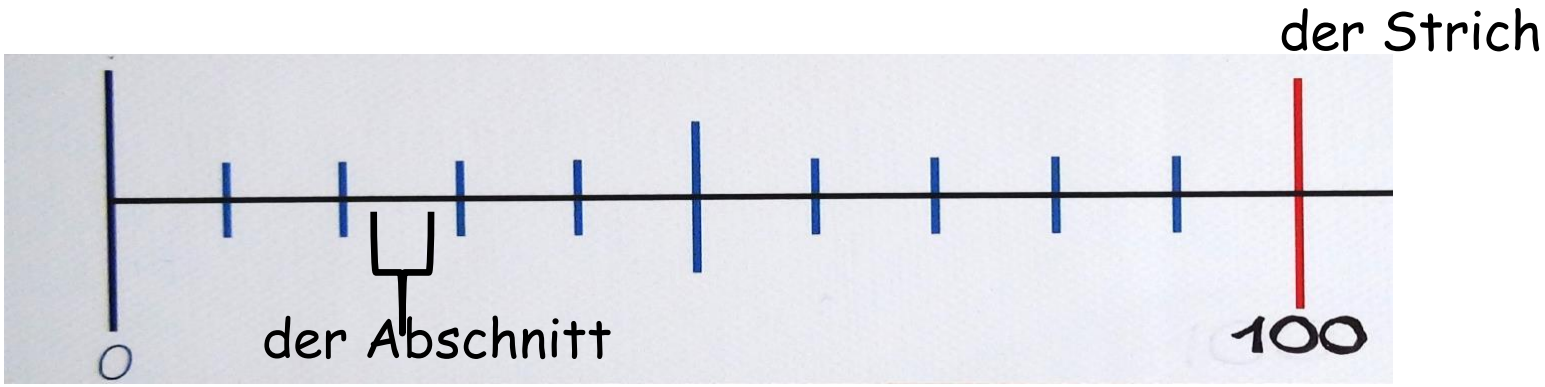

der Schritt
die Schritte

Zählen in Schritten

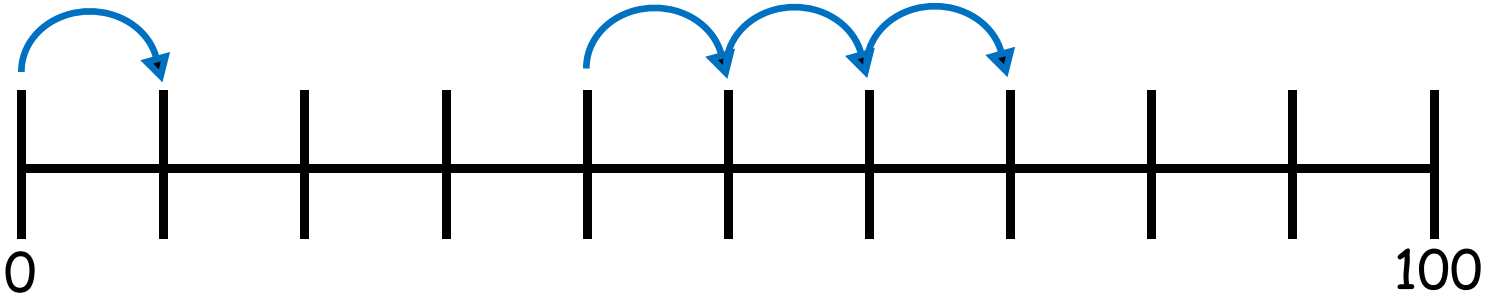

zurück
rückwärts

vor
vorwärts

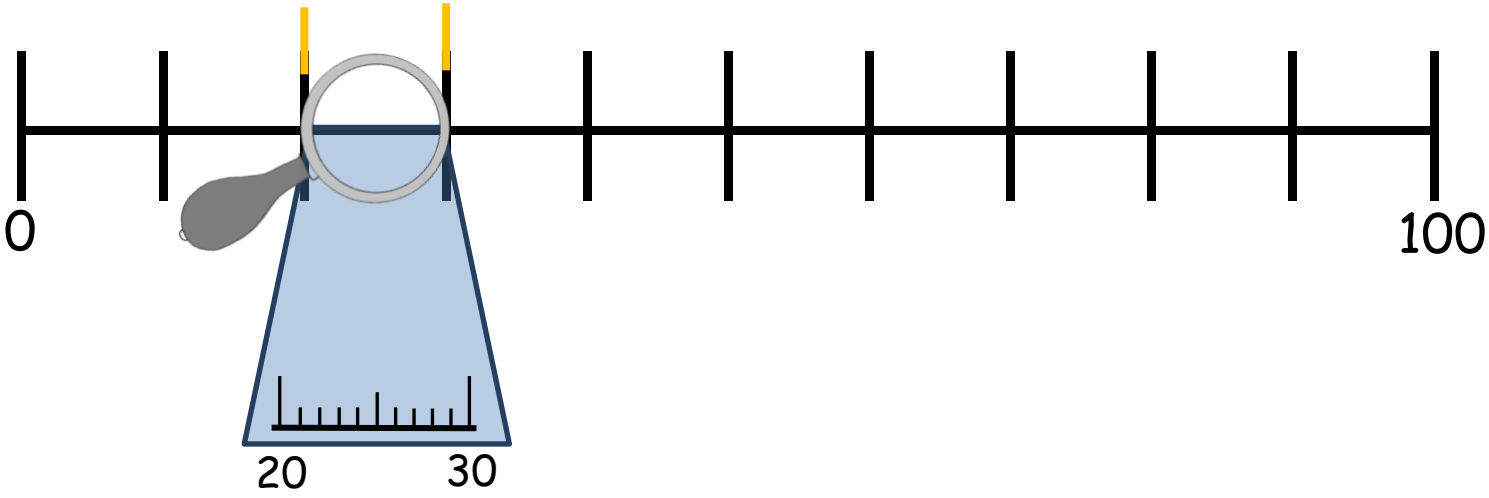

Die **Skalierung** bestimmt in welche Schrittgröße der Zahlenstrahl eingeteilt ist.

Von Strich zu Strich sind es **10** mehr.